RETO 1. VELOCIDAD: ENGRANAJE CONDUCTOR PEQUEÑO

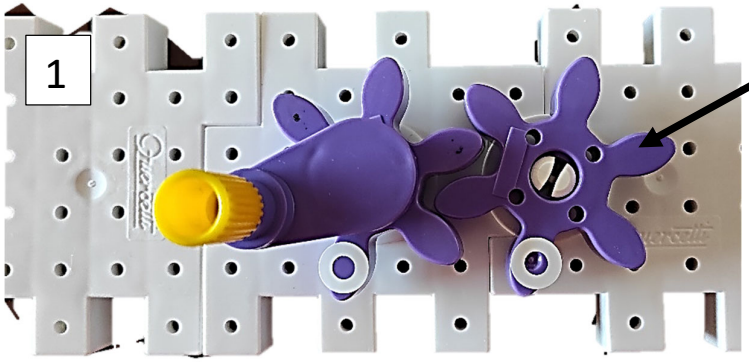

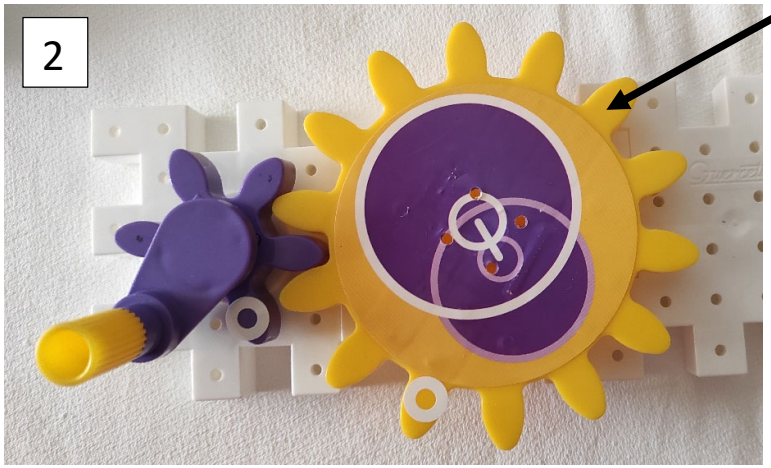

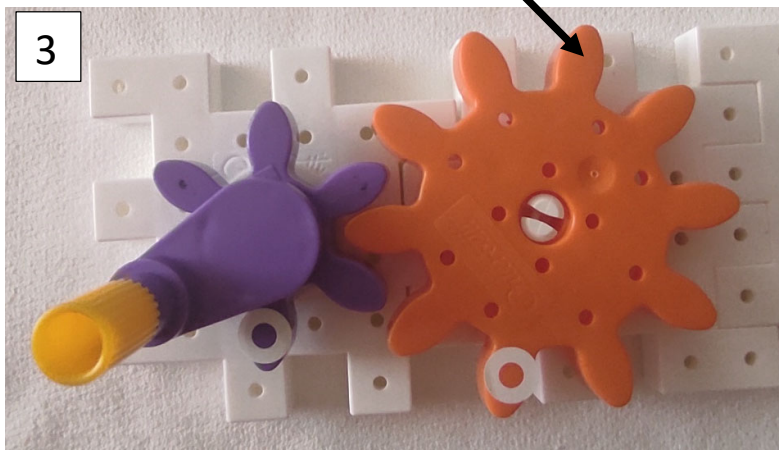

FICHA 1: CONSTRUYE ESTOS ESQUEMAS DE ENGRANAJES Y **ESCRIBE** EN EL RECUADRO: **+** SI EL ENGRANAJE CONDUCIDO GIRARÁ MÁS RÁPIDO, **=** SI GIRA A LA MISMA VELOCIDAD Y **−** SI GIRA MÁS LENTO QUE LA RUEDA CONDUCTORA.

Ruiz-Gallardo, J. R. y Paños, E. (2019). Transmitiendo el movimiento: Los engranajes. *Proyecto Ciencia con Consecuencia*. Recuperado de https://cienciaconconsecuencia.com/engranajes/

RETO 1. VELOCIDAD: ENGRANAJE CONDUCTOR MEDIANO

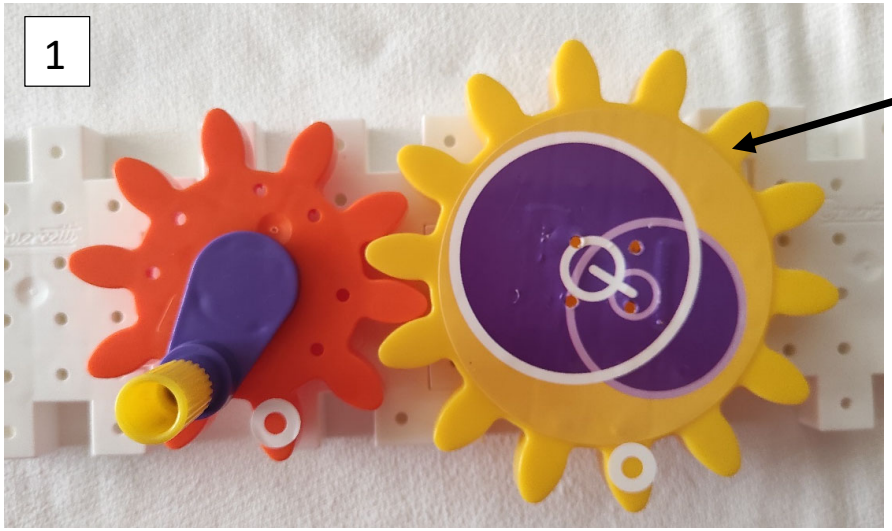

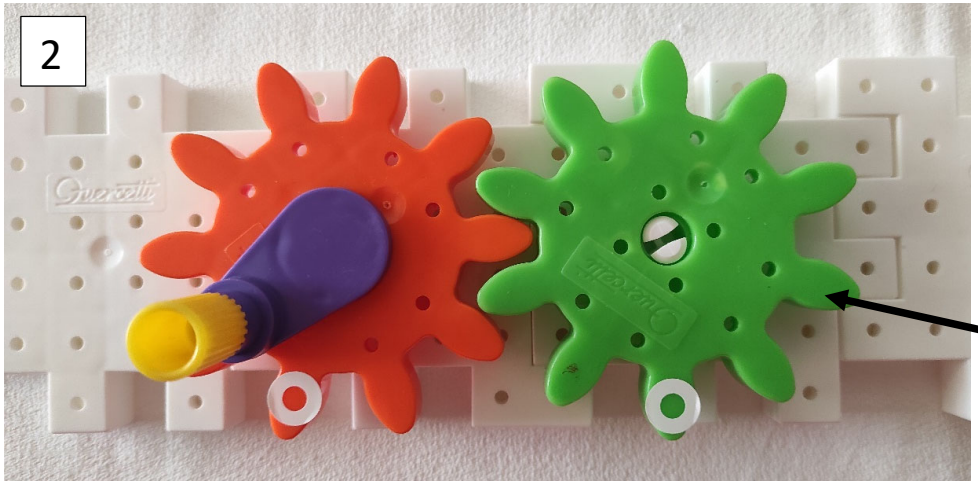

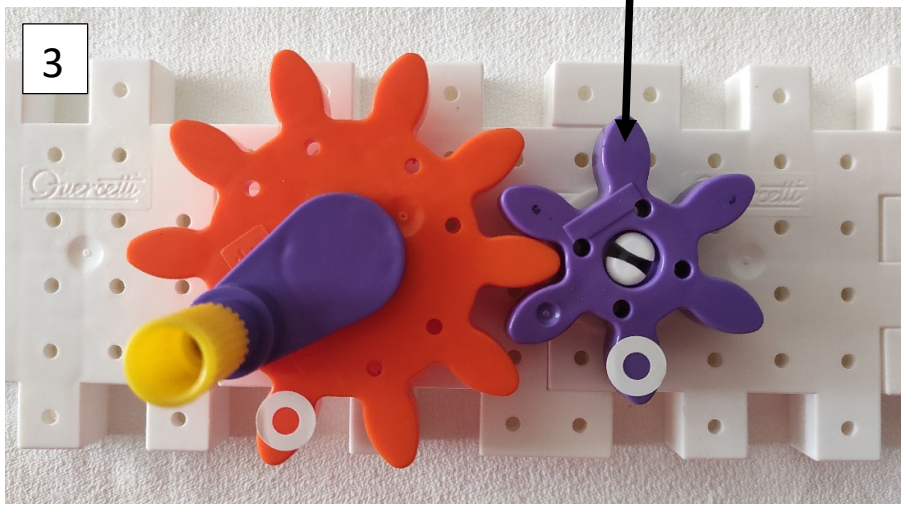

FICHA 2: CONSTRUYE ESTOS ESQUEMAS DE ENGRANAJES Y **ESCRIBE** EN EL RECUADRO: **+** SI EL ENGRANAJE CONDUCIDO GIRARÁ MÁS RÁPIDO, **=** SI GIRA A LA MISMA VELOCIDAD Y **−** SI GIRA MÁS LENTO QUE LA RUEDA CONDUCTORA.

Ruiz-Gallardo, J. R. y Paños, E. (2019). Transmitiendo el movimiento: Los engranajes. *Proyecto Ciencia con Consecuencia*. Recuperado de https://cienciaconconsecuencia.com/engranajes/

RETO 1. VELOCIDAD: ENGRANAJE CONDUCTOR GRANDE

FICHA 3: **CONSTRUYE** ESTOS ESQUEMAS DE ENGRANAJES Y **ESCRIBE** EN EL RECUADRO: **+** SI EL ENGRANAJE CONDUCIDO GIRARÁ MÁS RÁPIDO, **=** SI GIRA A LA MISMA VELOCIDAD Y **−** SI GIRA MÁS LENTO QUE LA RUEDA CONDUCTORA.

1

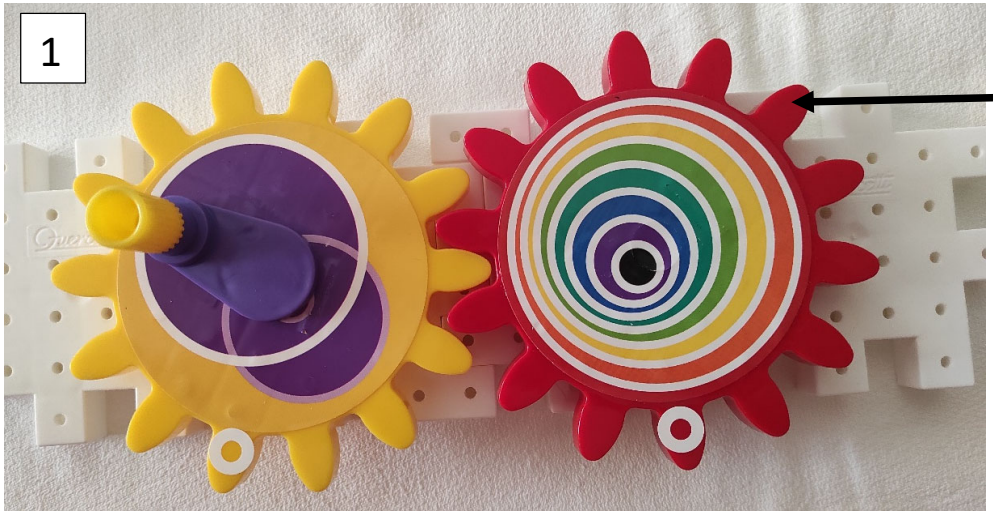

2

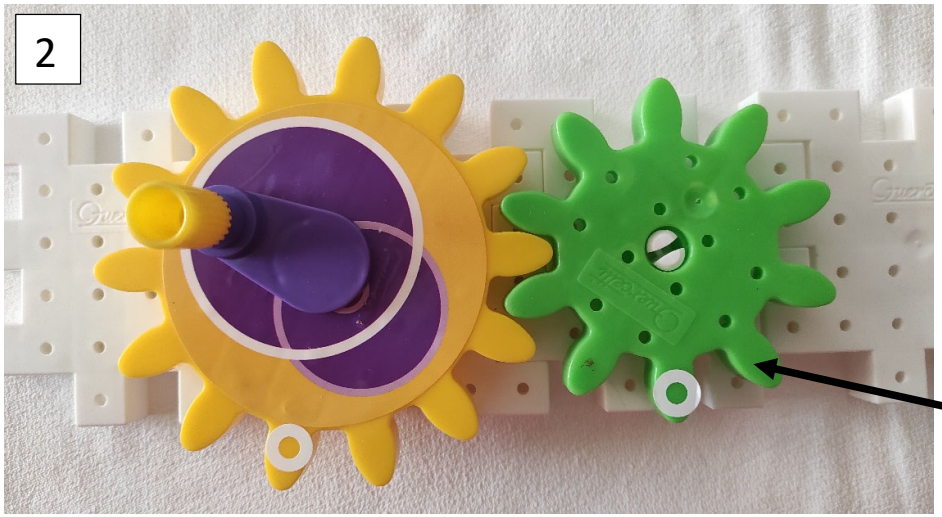

3

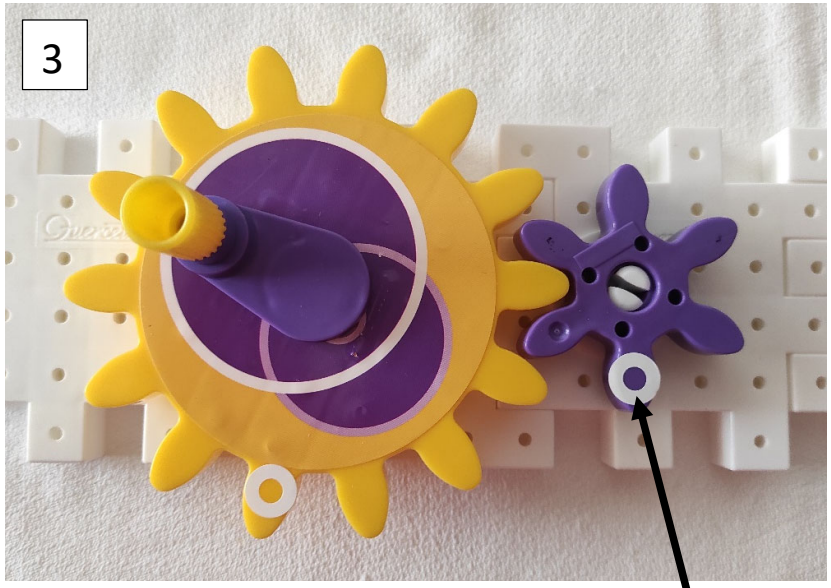

RETO 1. VELOCIDAD: ENGRANAJE CONDUCTOR PEQUEÑO VARIAS RUEDAS

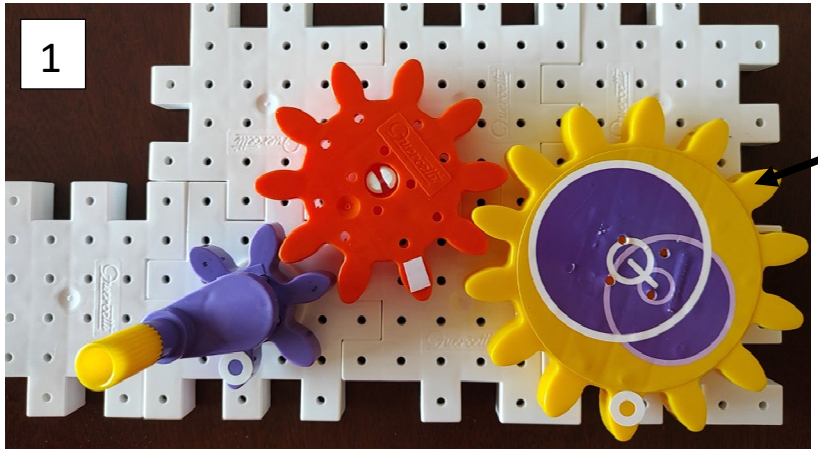

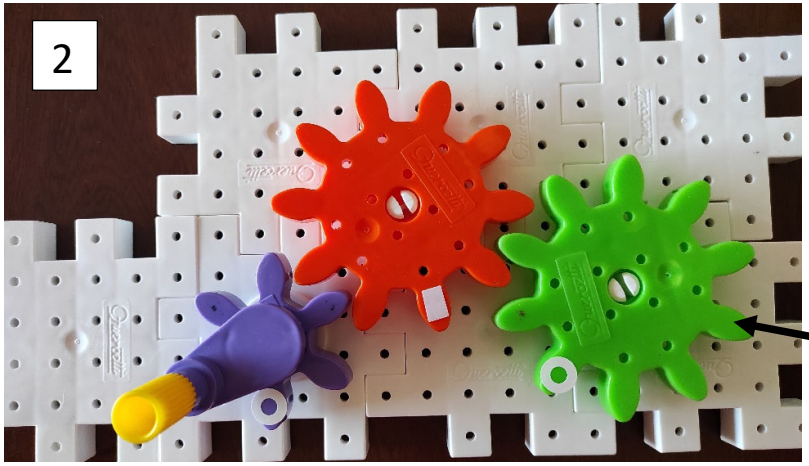

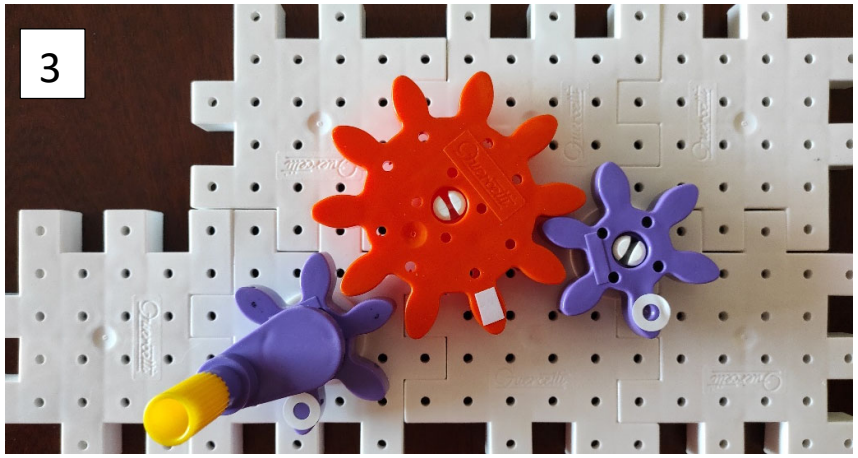

FICHA 4: **CONSTRUYE** ESTOS ESQUEMAS DE ENGRANAJES Y **ESCRIBE** EN EL RECUADRO: **+** SI EL ENGRANAJE CONDUCIDO GIRARÁ MÁS RÁPIDO, **=** SI GIRA A LA MISMA VELOCIDAD Y **−** SI GIRA MÁS LENTO QUE LA RUEDA CONDUCTORA.

Ruiz-Gallardo, J. R. y Paños, E. (2019). Transmitiendo el movimiento: Los engranajes. *Proyecto Ciencia con Consecuencia*. Recuperado de https://cienciaconconsecuencia.com/engranajes/

RETO 1. VELOCIDAD: ENGRANAJE CONDUCTOR MEDIANO CON VARIAS RUEDAS

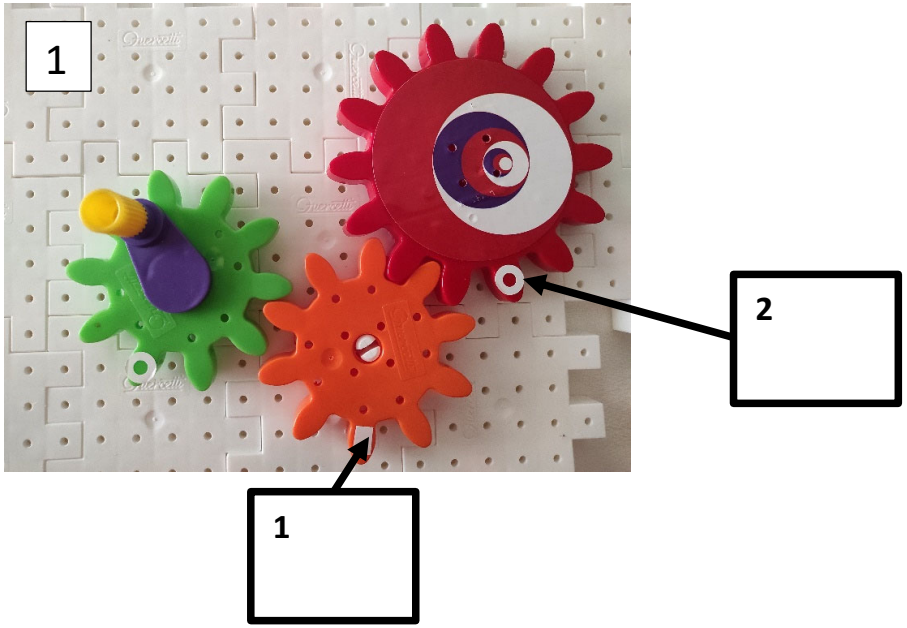

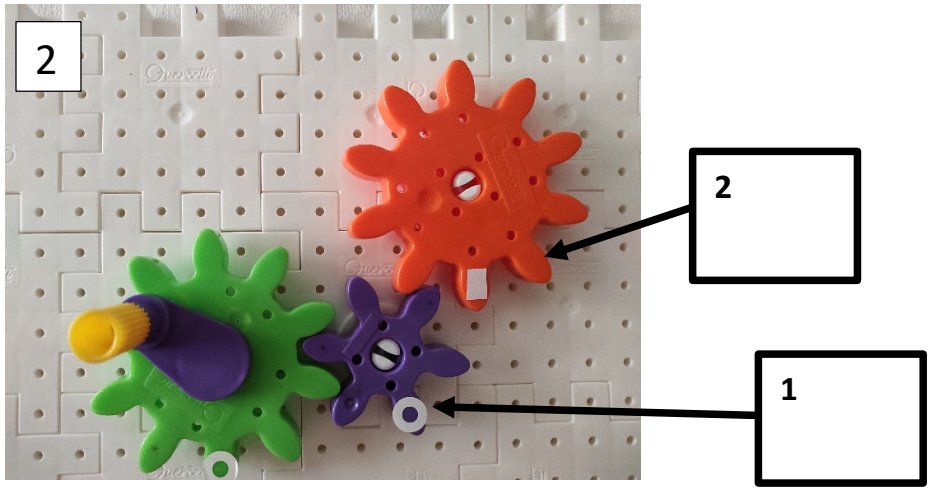

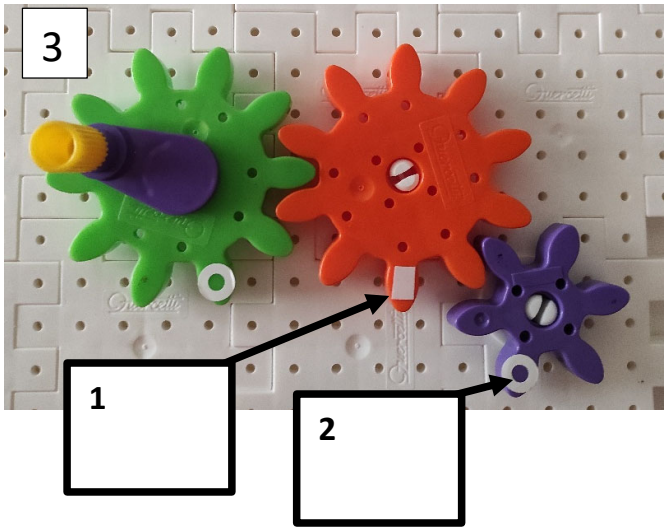

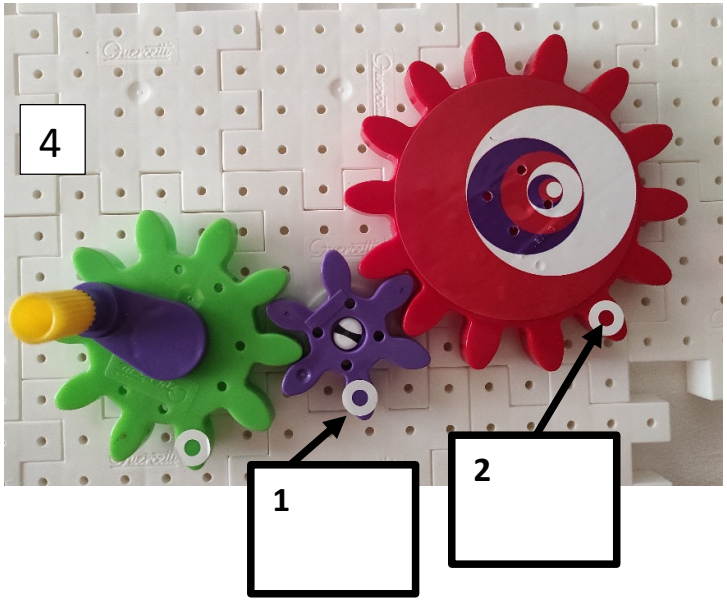

FICHA 5: **CONSTRUYE** ESTOS ESQUEMAS DE ENGRANAJES Y **ESCRIBE** EN EL RECUADRO: **+** SI EL ENGRANAJE CONDUCIDO GIRARÁ MÁS RÁPIDO, **=** SI GIRA A LA MISMA VELOCIDAD Y **−** SI GIRA MÁS LENTO QUE LA RUEDA CONDUCTORA

RETO 1. VELOCIDAD: ENGRANAJE CONDUCTOR GRANDE CON VARIAS RUEDAS

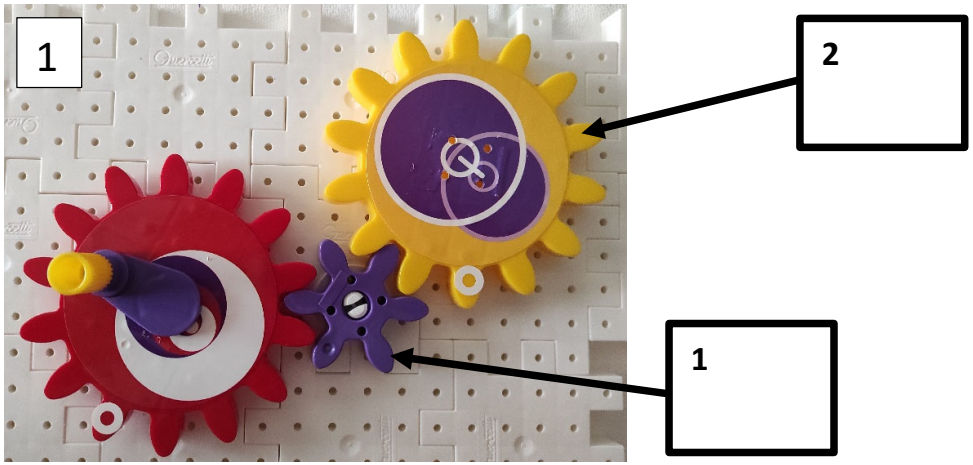

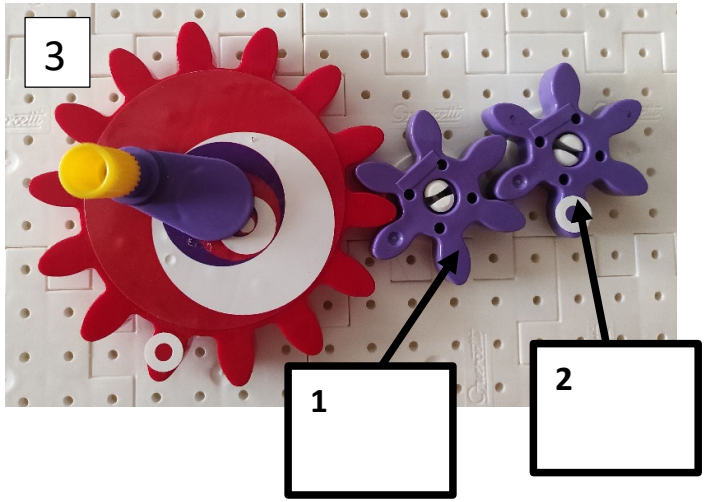

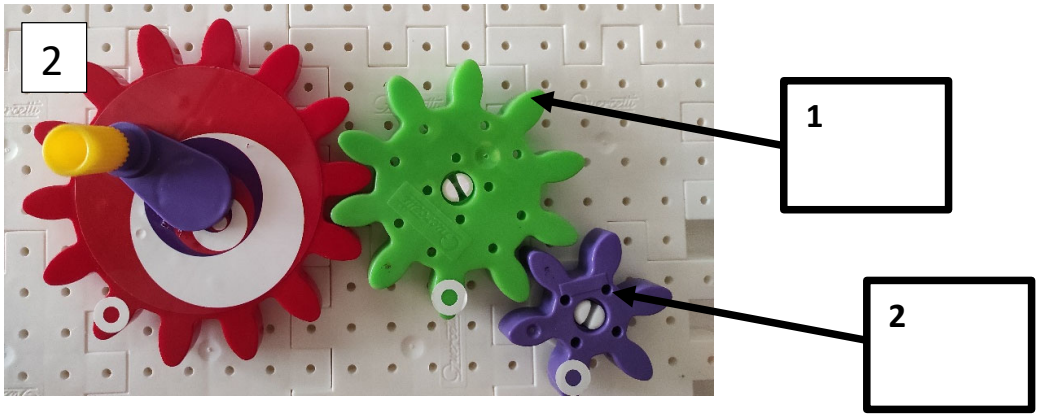

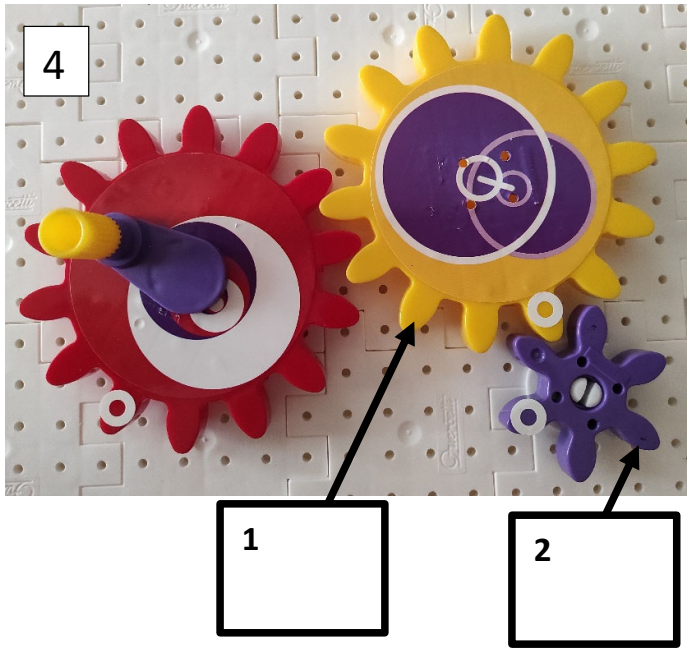

FICHA 6: **CONSTRUYE** ESTOS ESQUEMAS DE ENGRANAJES Y **ESCRIBE** EN EL RECUADRO: **+** SI EL ENGRANAJE CONDUCIDO GIRARÁ MÁS RÁPIDO, **=** SI GIRA A LA MISMA VELOCIDAD Y **−** SI GIRA MÁS LENTO QUE LA RUEDA CONDUCTORA

Ruiz-Gallardo, J. R. y Paños, E. (2019). Transmitiendo el movimiento: Los engranajes. *Proyecto Ciencia con Consecuencia*. Recuperado de https://cienciaconconsecuencia.com/engranajes/

RETO 1. VELOCIDAD: ENGRANAJES MÚLTIPLES

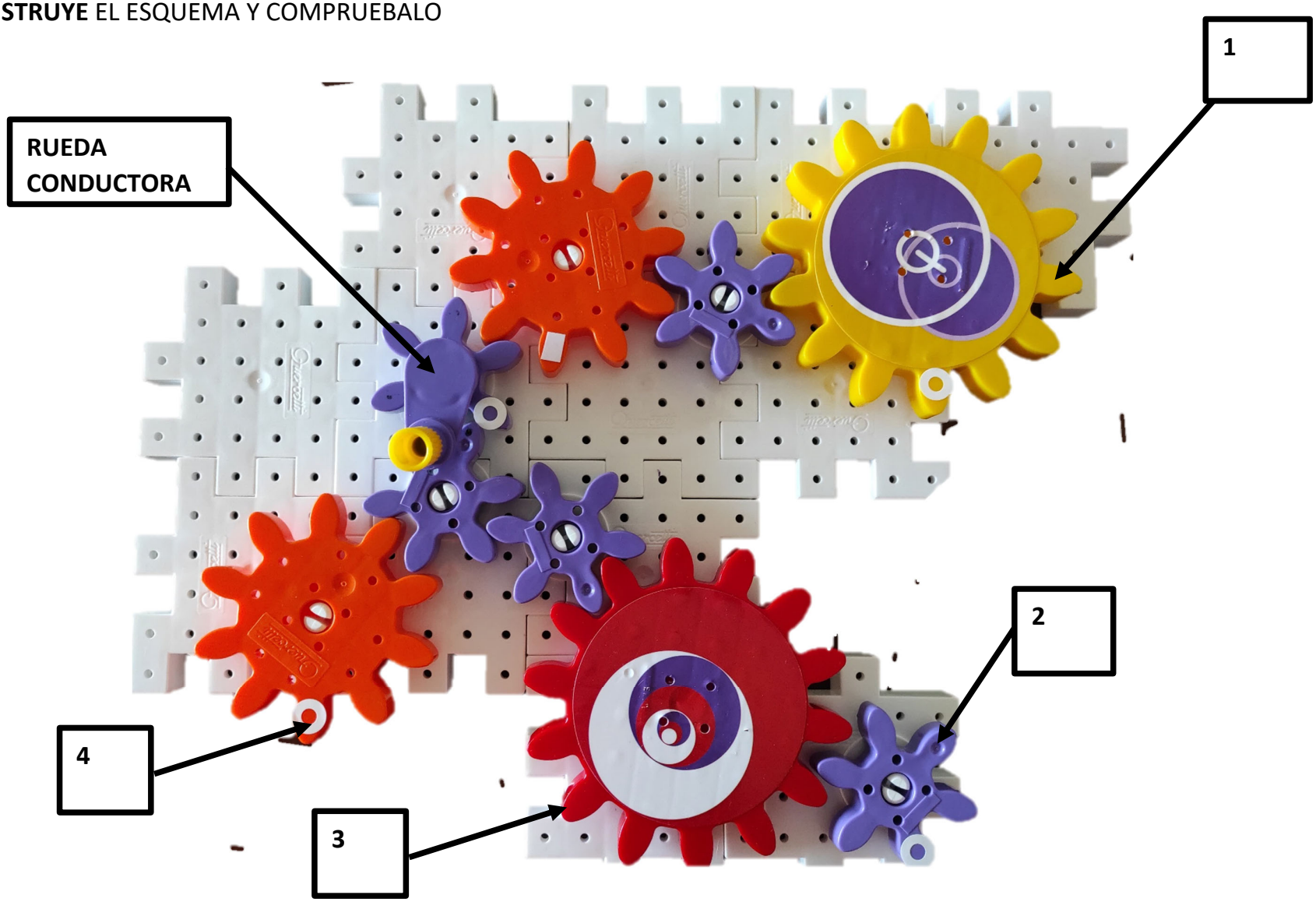

FICHA 7: **PIENSA** SI LOS ENGRANAJES MARCADOS GIRARÁN **MÁS RÁPIDO (+), IGUAL (=) O MÁS LENTOS (-)** QUE LA RUEDA CONDUCTORA.

CONSTRUYE EL ESQUEMA Y COMPRUEBALO

CC BY NC SA

RETO 1. VELOCIDAD: ENGRANAJES MÚLTIPLES

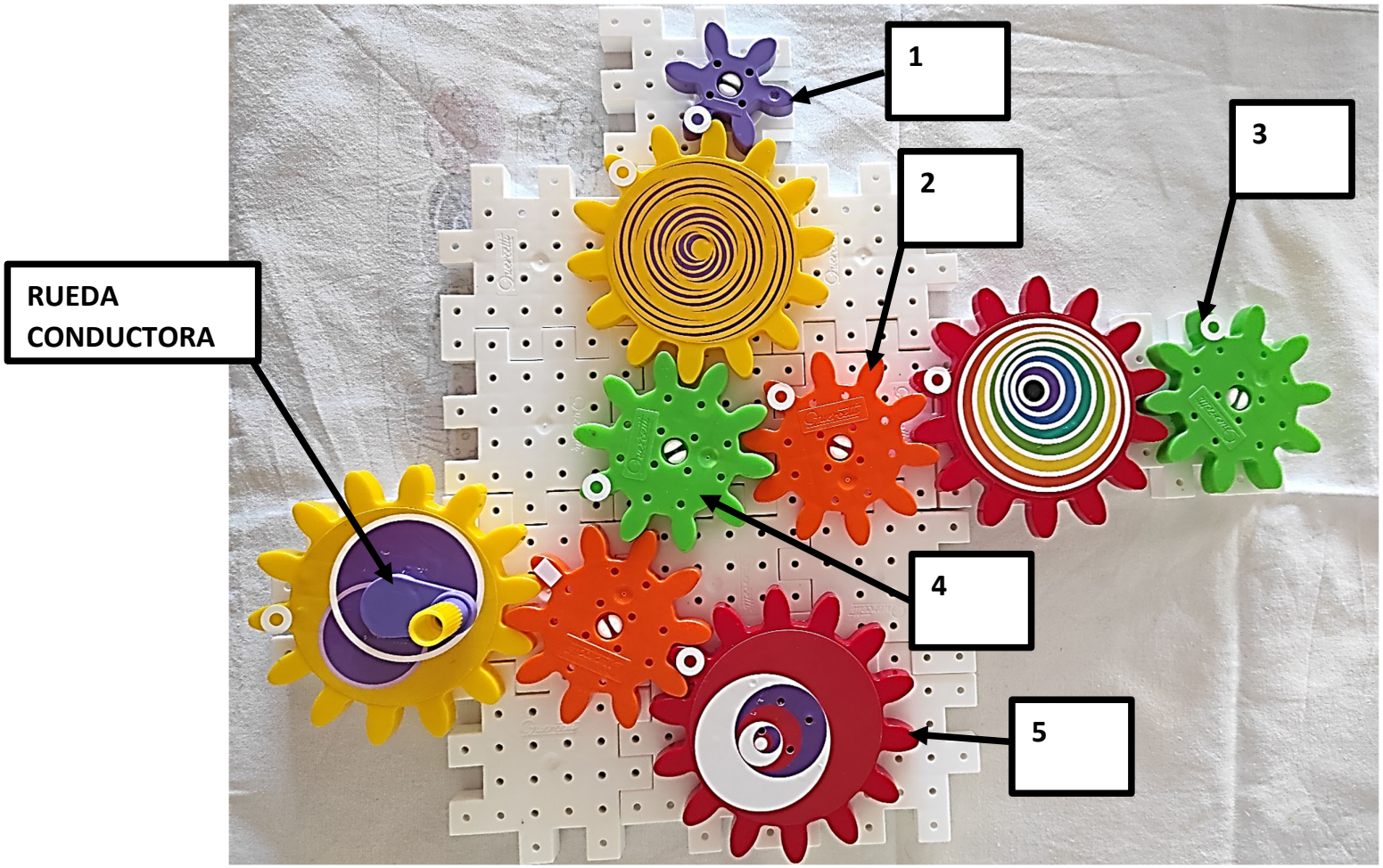

FICHA 8: **PIENSA** SI LOS ENGRANAJES MARCADOS GIRARÁN **MÁS RÁPIDO (+), IGUAL (=) O MÁS LENTOS (-)** QUE LA RUEDA CONDUCTORA.

CONSTRUYE EL ESQUEMA Y COMPRUEBALO

Ruiz-Gallardo, J. R. y Paños, E. (2019). Transmitiendo el movimiento: Los engranajes. *Proyecto Ciencia con Consecuencia*. Recuperado de https://cienciaconconsecuencia.com/engranajes/